MASSE	Séquence 3	Séance 1
CP	TRACE ÉCRITE AVEC CONCLUSION	

	Quelle est la bouteille la plus lourde ? Chaque groupe d'élèves a une bouteille. On peut utiliser des cubes.
	La bouteille …… . est plus lourde que la bouteille …… .
	Pour peser un objet, on peut compter combien il faut de cubes pour équilibrer la balance. Le cube utilisé s'appelle un **étalon**.